Scrivi nella casella giusta i risultati delle operazioni

+	3	4	5	6
7				
8				
9				
10				

–	0	1	2	3
8				
7				
6				
5				

+	7	8	9	10
6				
2				
3				
5				

–	6	7	8	9
13				
12				
10				
9				

+	1	0	2	3
14				
15				
16				
17				

–	4	5	6	7
15				
16				
17				
18				

+	10	11	12	13
7				
6				
5				
4				

–	9	8	7	6
20				
19				
18				
17				

+	0	2	5	6
7				
8				
9				
10				

–	7	2	9	4
5				
16				
7				
18				

–	1	0	5	9
12				
4				
6				
13				

–	3	6	0	10
2				
14				
6				
11				