Maggiore, minore, uguale

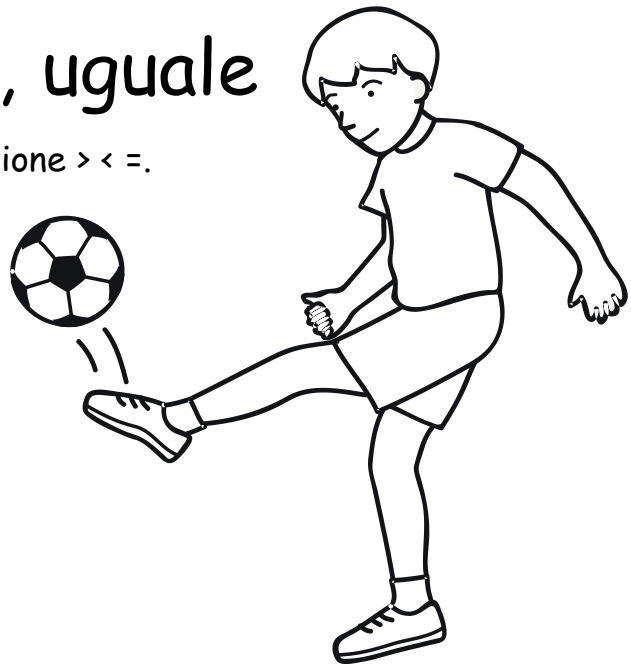

Completa le tabelle indicando la relazione > < =.

	70	31	41
70	=		
12			<
15			
5			

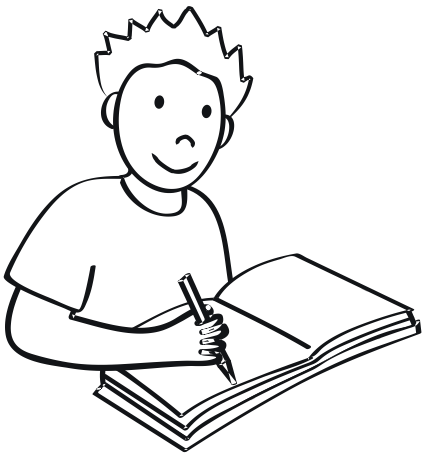

	43	57	75
43			
50			
75			
69			

	62	18	36
56			
63			
14			
28			

	35	28	52
24			
46			
28			
71			